«Путешествие по математическим островам»

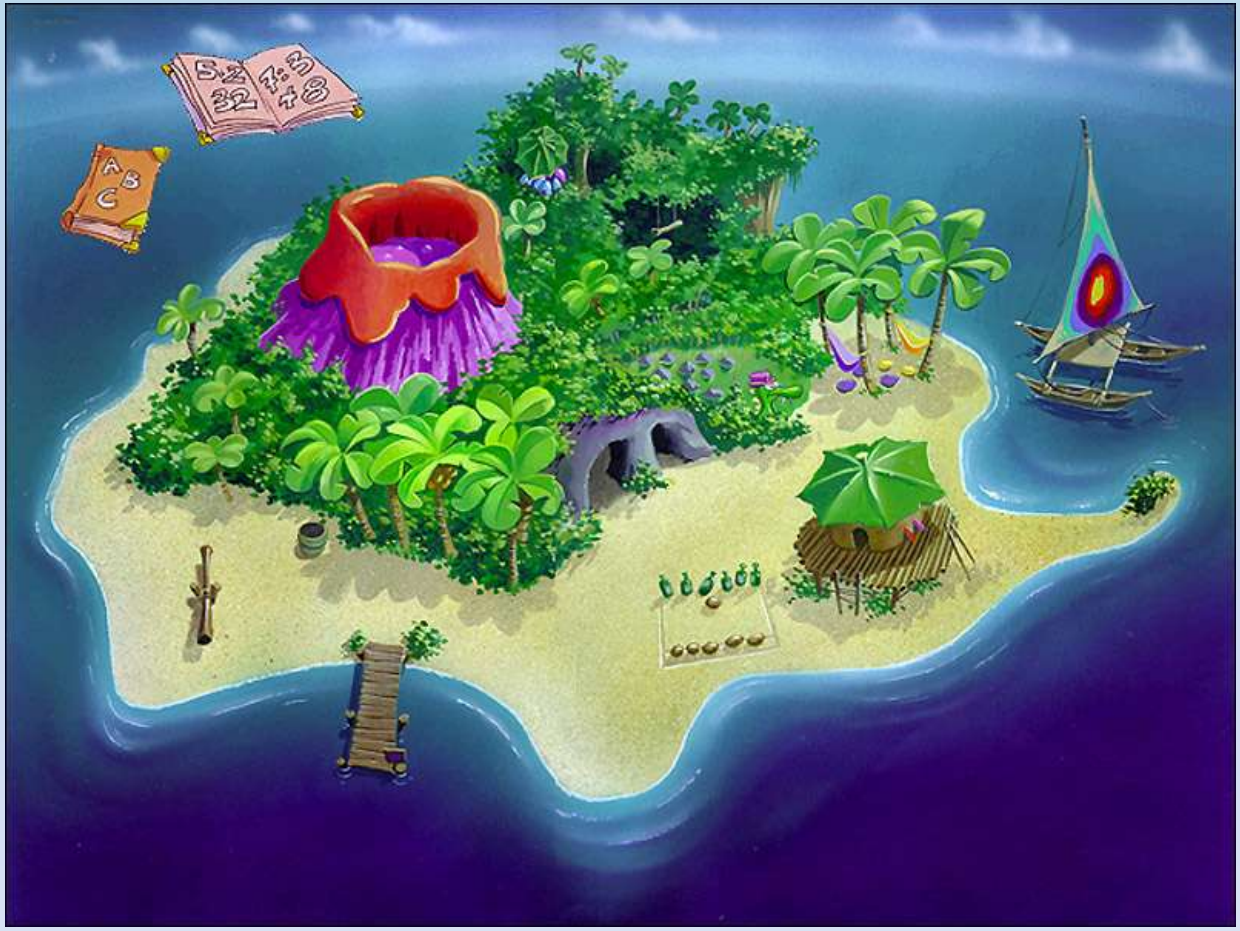

старшая группа»

Карта путешествия по математическим островам

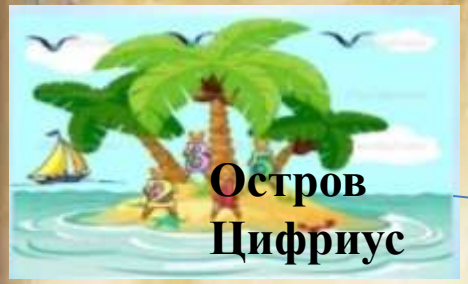

Остров Цифриус

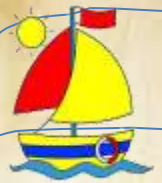

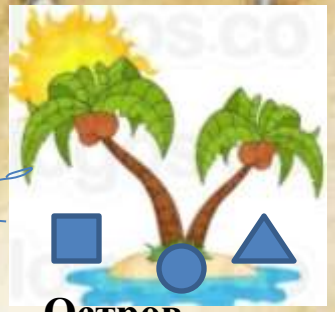

Остров Геометрикус

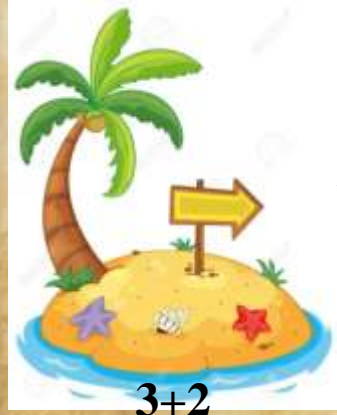

3+2

Остров задач

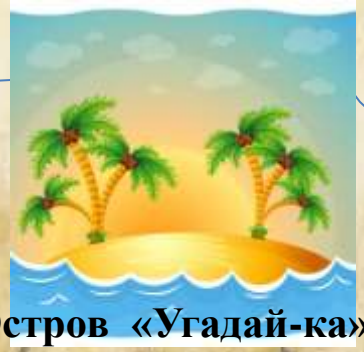

Остров «Угадай-ка»

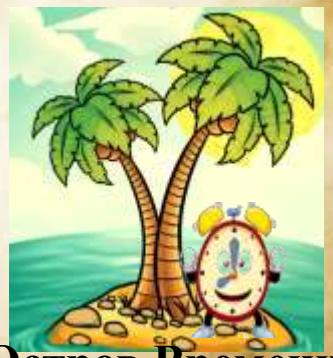

Остров Времени

«Помоги Лунтику»

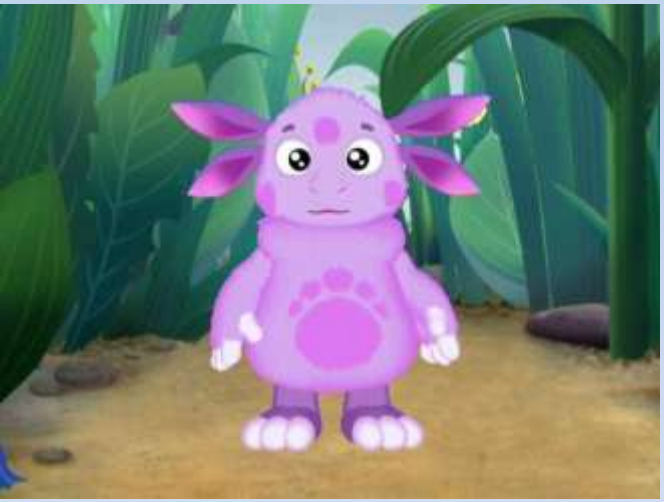

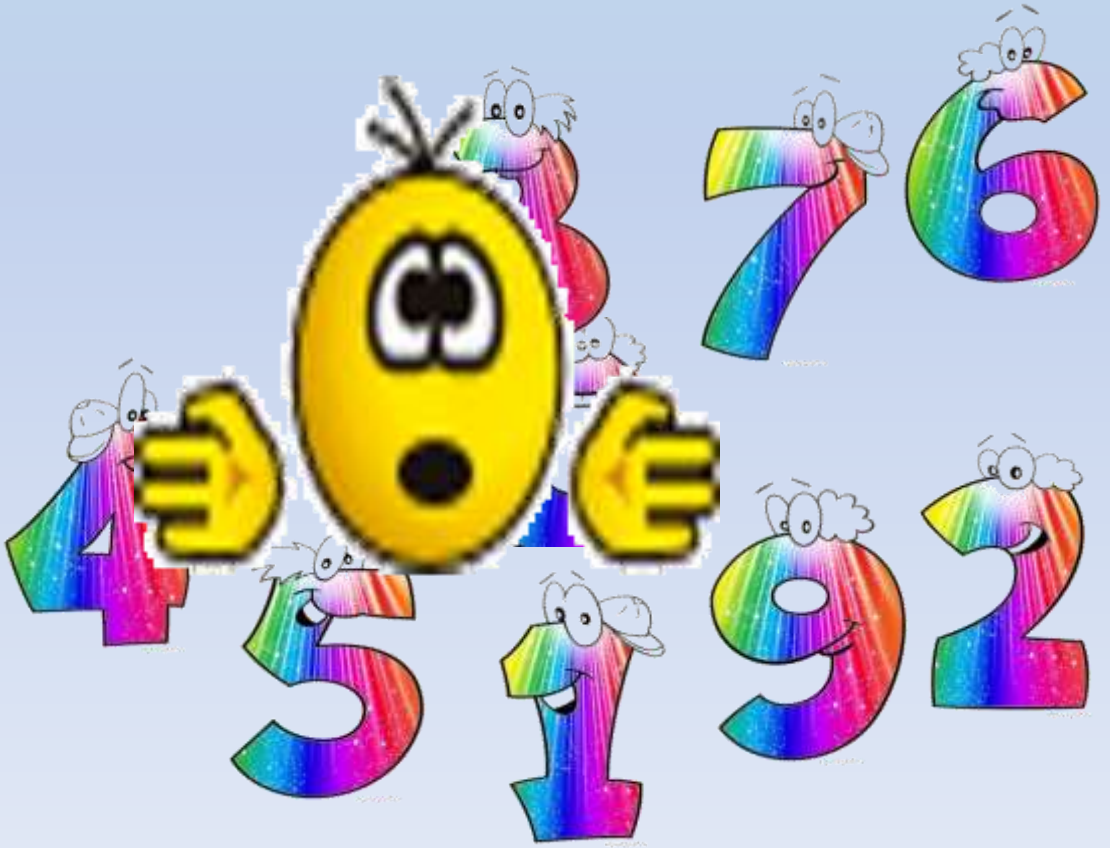

Расставь цифры по порядку и посчитай в обратном направлении с 10 до 1

«Рассели жильцов в домик»

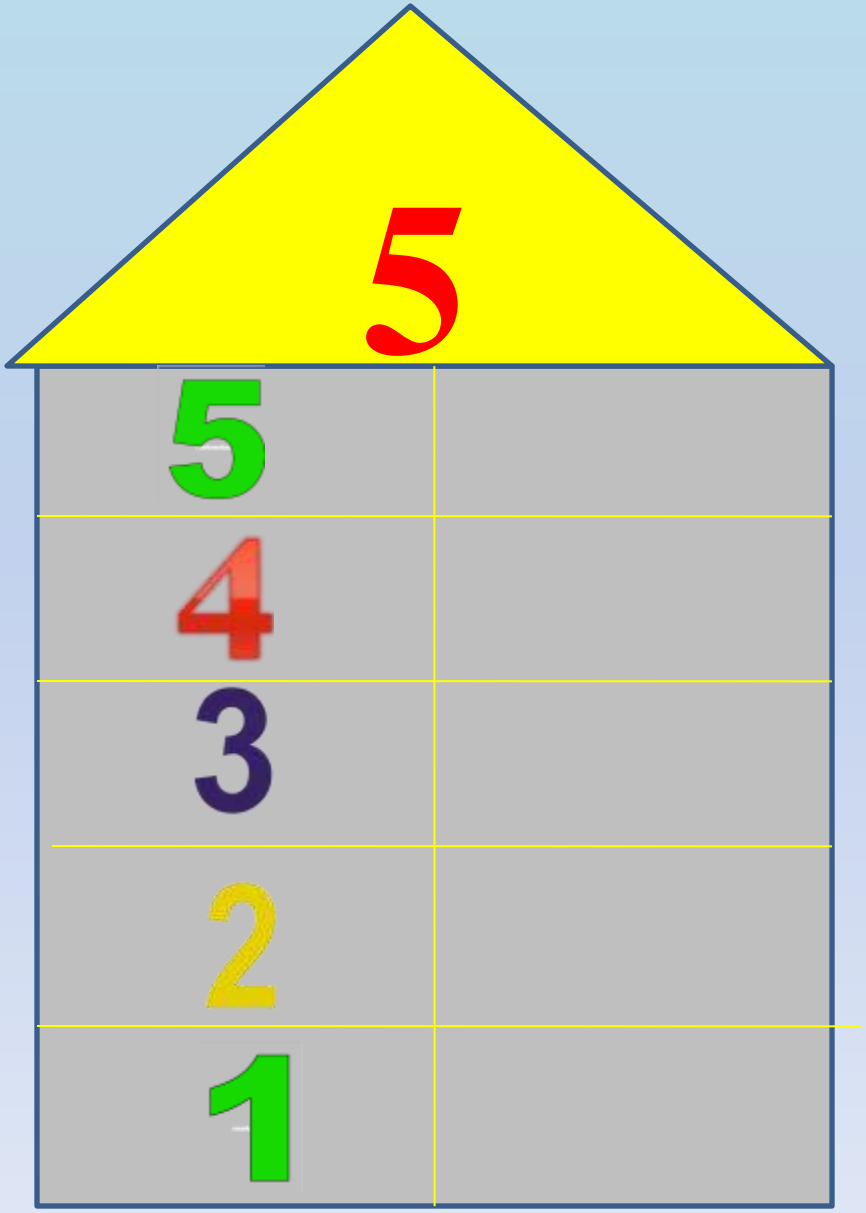

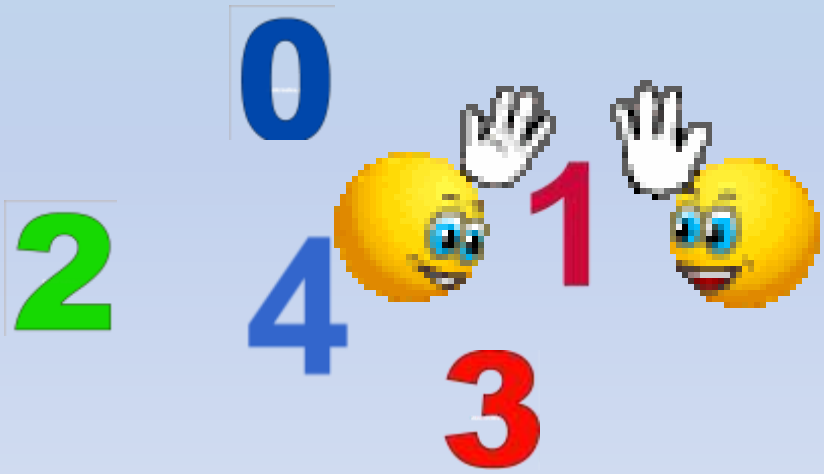

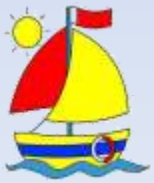

«Помоги Русалочке найти лишнюю фигуру»

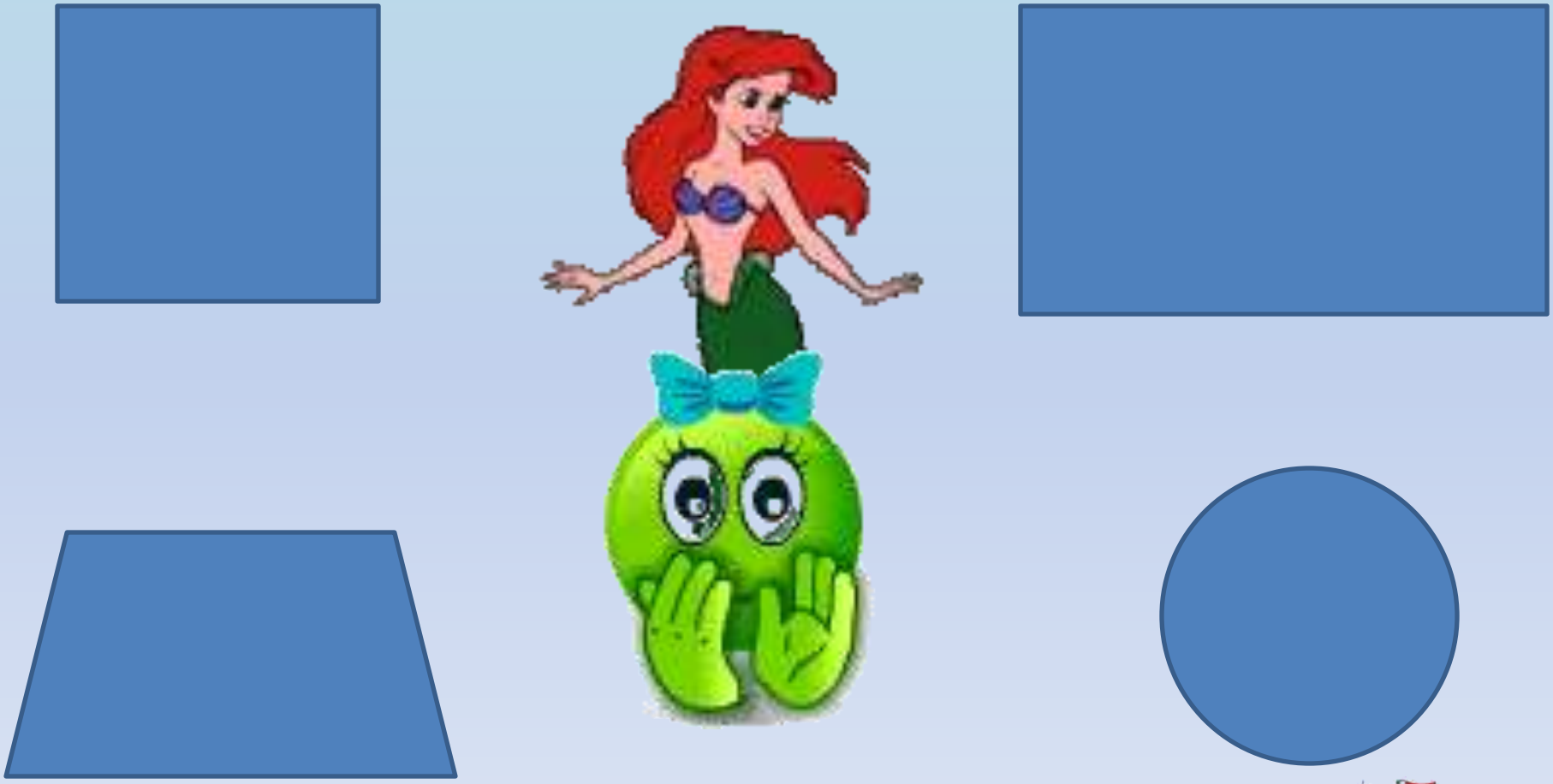

«Из каких фигур построен дом»

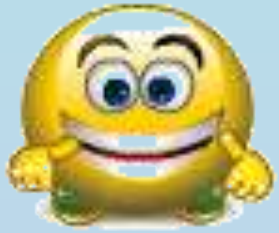

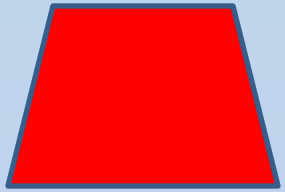

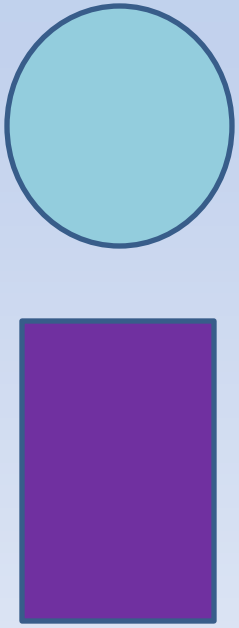

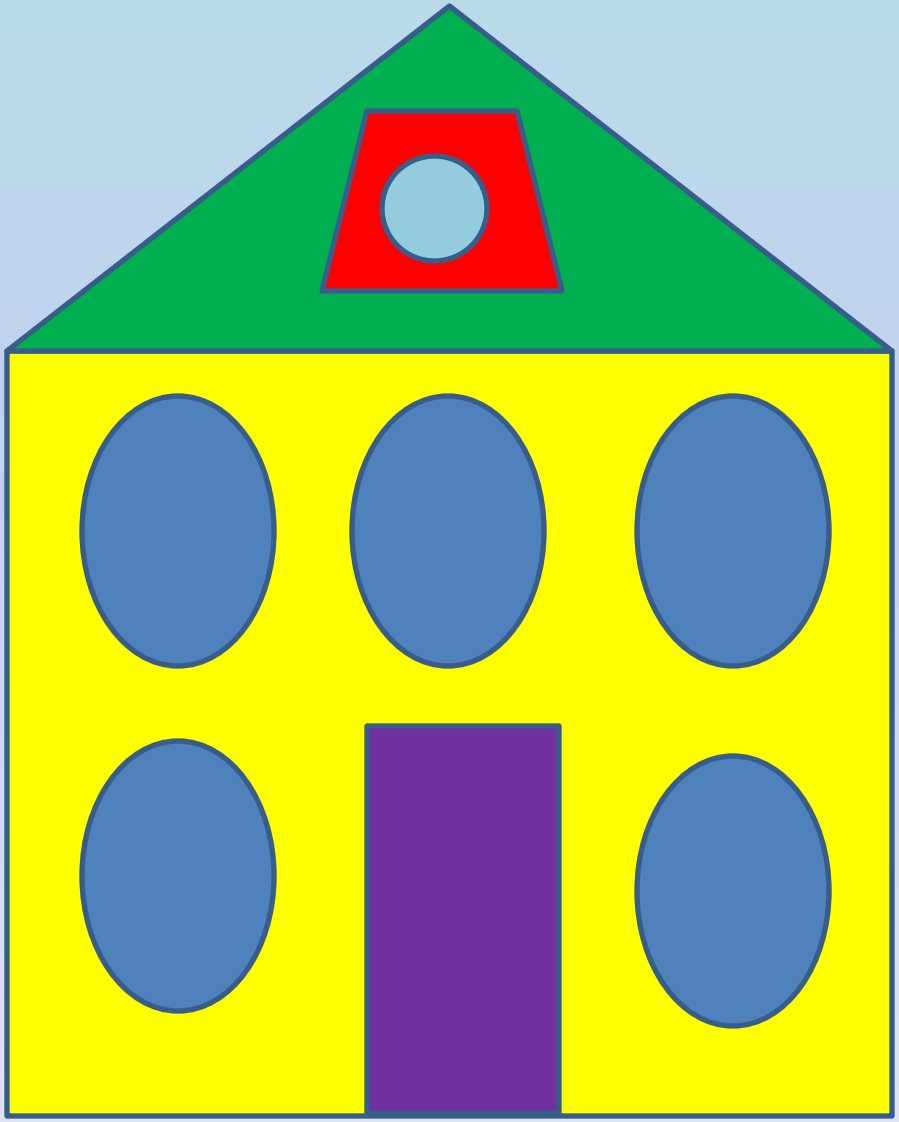

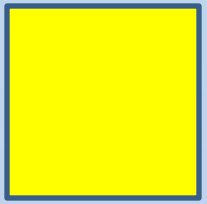

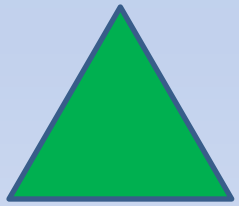

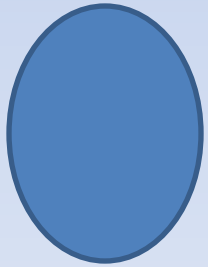

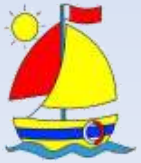

Веселые задачки

Три пушистых кошечки
Улеглись в лукошечке.
Тут одна к ним прибежала.
Сколько вместе кошек стало?

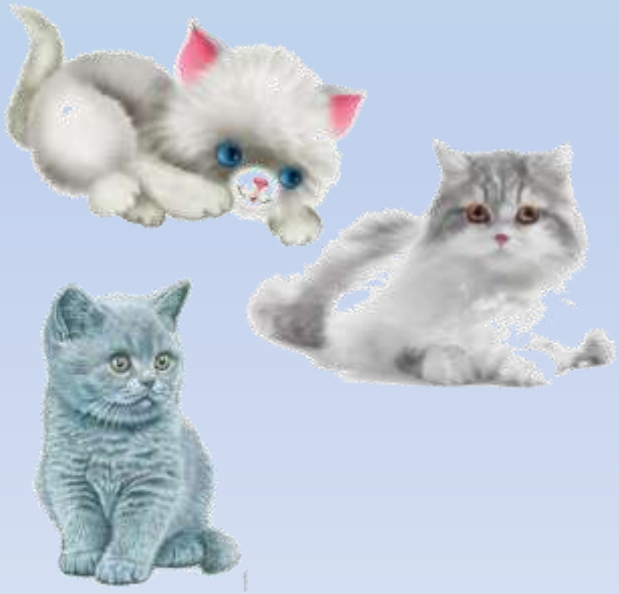

3 + 1 = 4

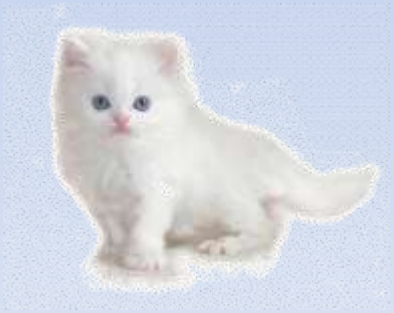

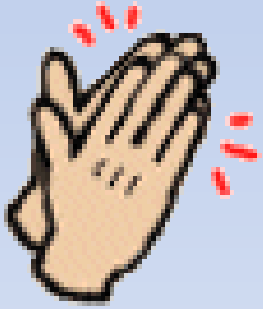

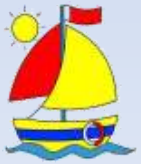

Сорвал Незнайка апельсины

Их было ровно 9 штук

2 потерял он по дороге

Сколько апельсинов осталось,
мой друг?

9 - 2 = 7

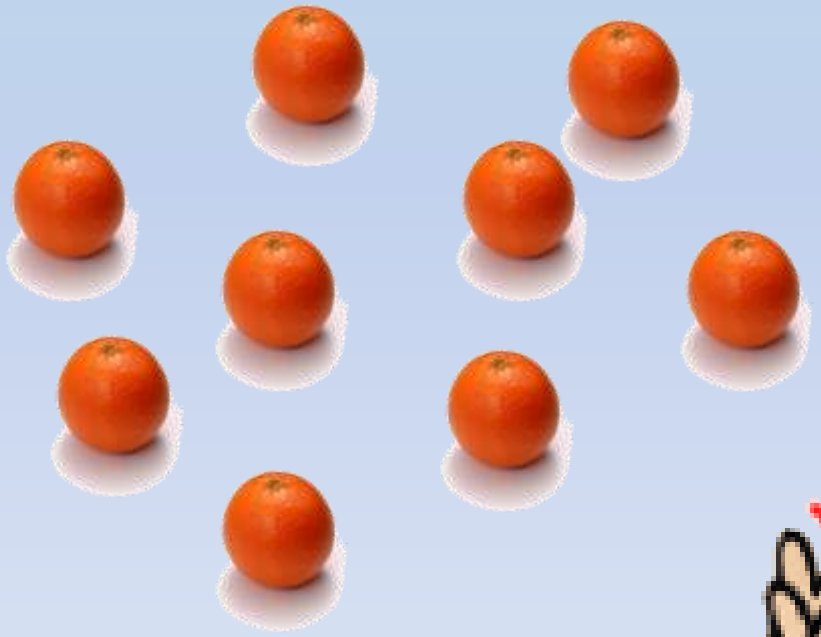

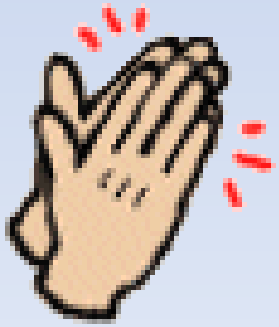

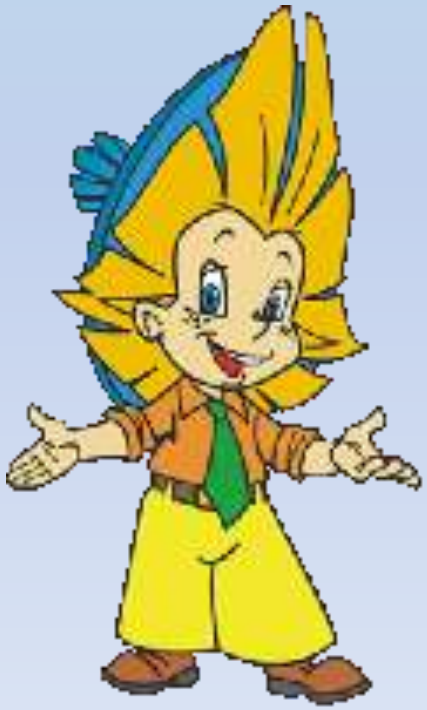

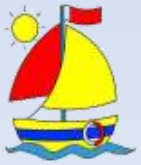

Помоги Робокару Поли определить последовательность частей суток

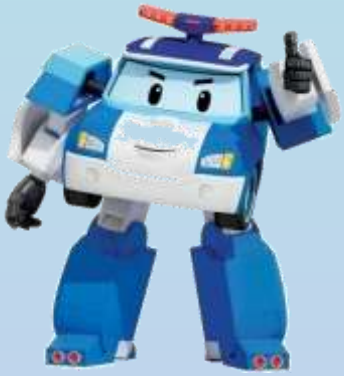

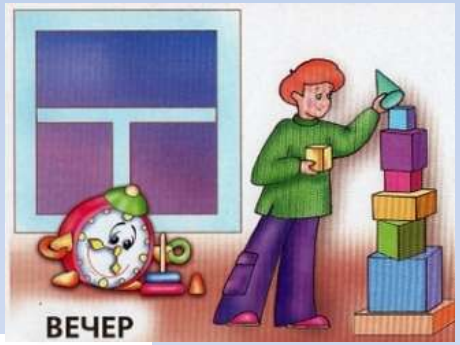

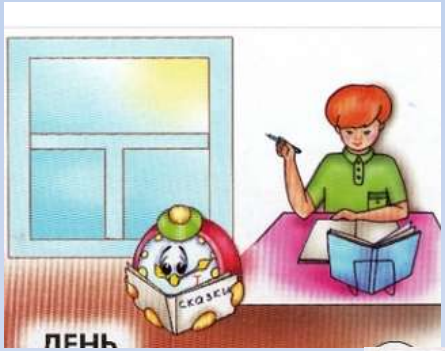

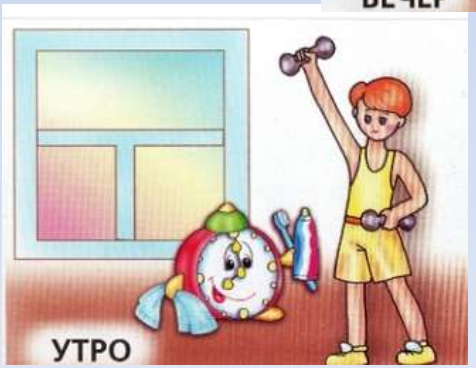

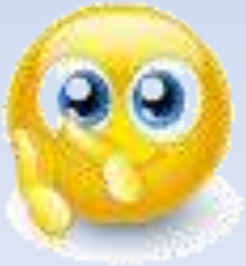

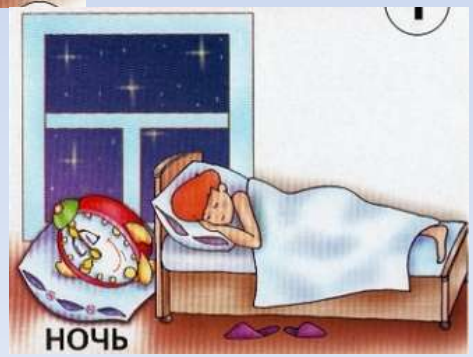

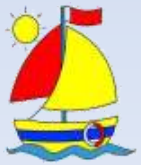

Помоги Миле найти признаки времен года

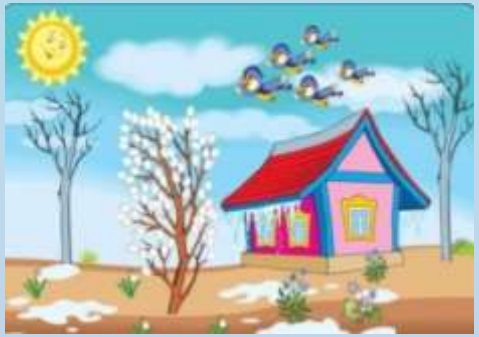
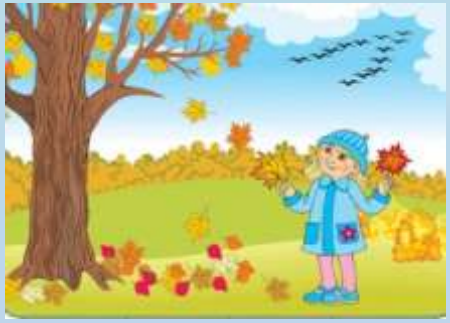
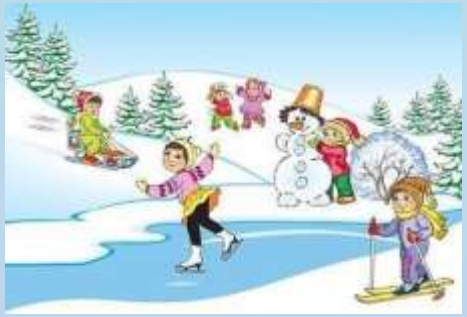
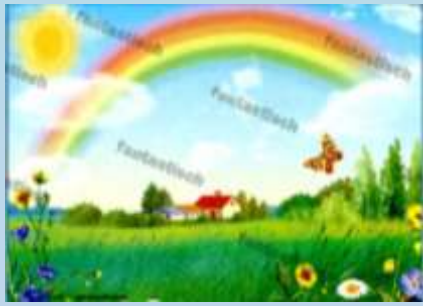
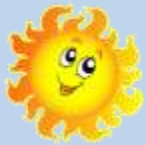
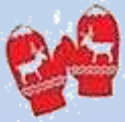
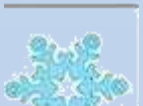
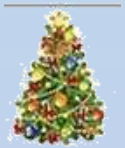
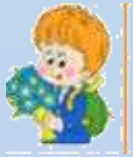
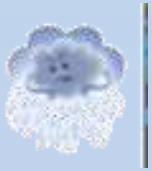
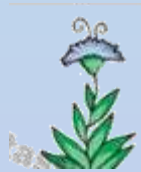
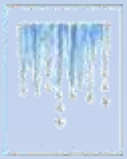
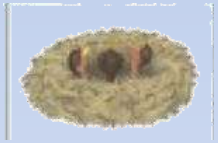
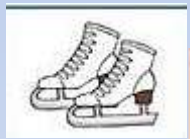
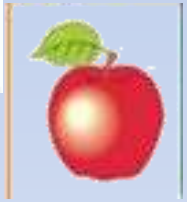
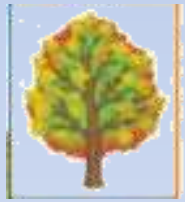
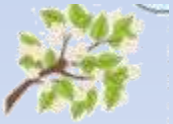
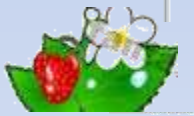
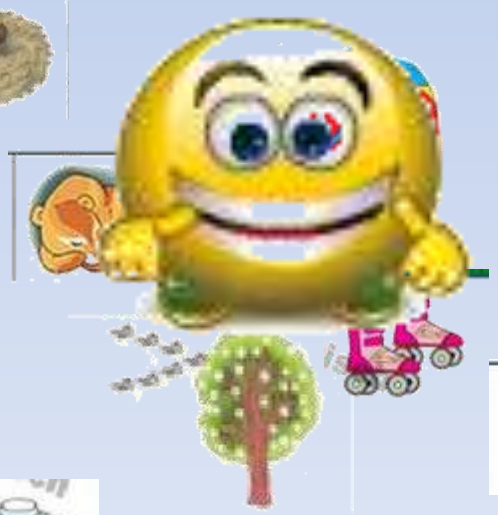
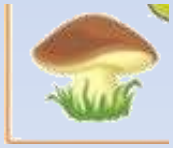
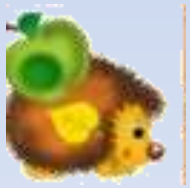
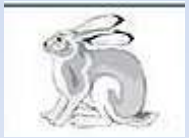
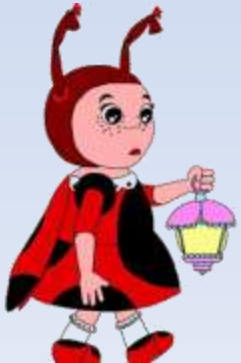
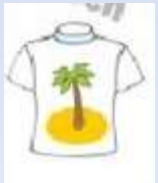
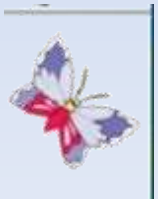
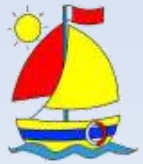

Угадай, кто спрятался за квадратом

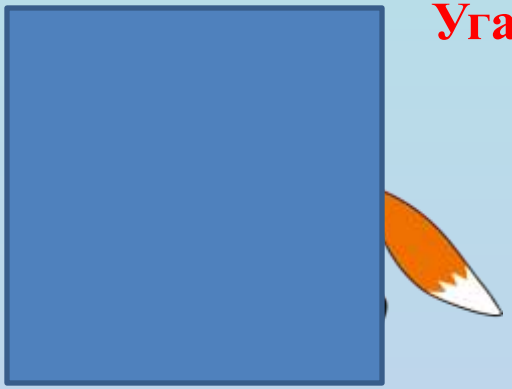

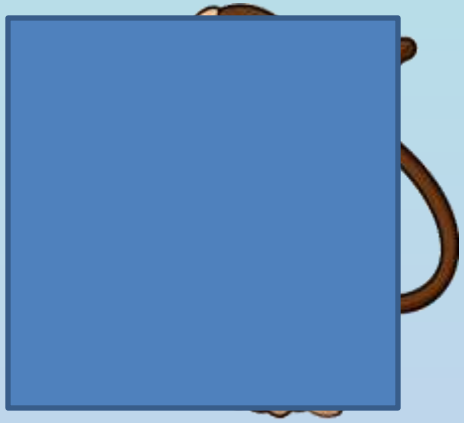

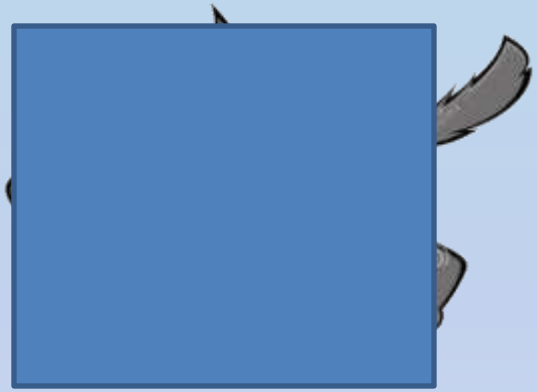

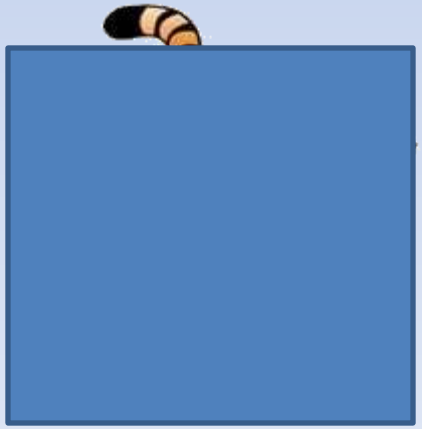

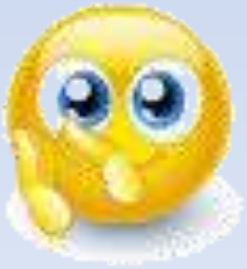

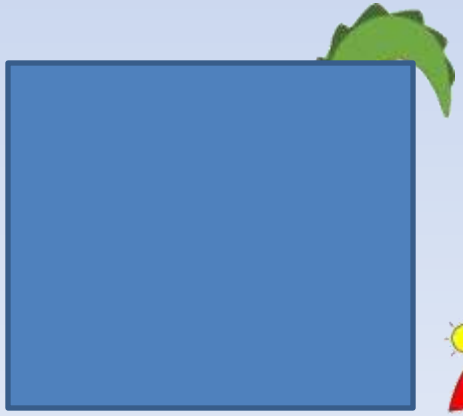

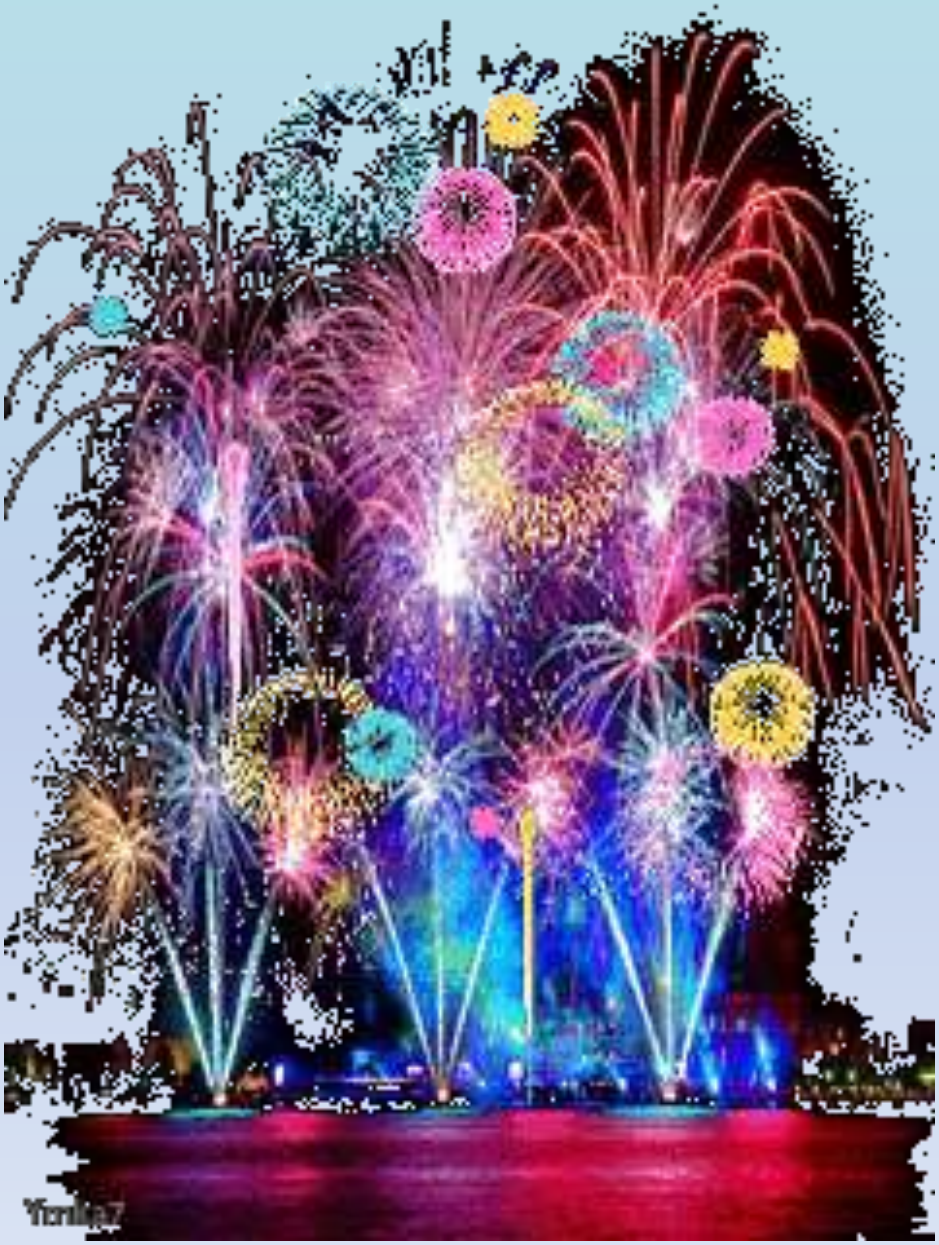

Молодцы!!!